Prénom : ……

L'APPRENTI GÉOMÈTRE

Je sais utiliser la règle (pour tracer, mesurer, vérifier un alignement, trouver un milieu) et je sais utiliser l'équerre (pour trouver les angles droits).

J'apprends à nommer, reconnaitre, manipuler des figures géométriques, des solides.

J'apprends à me repérer, à reproduire des figures sur un quadrillage.

1	2	3	4	5	6	7	8	9	10
11	12	13	14	15	16	17	18	19	20
21	22	23	24	25	26	27	28	29	30
31	32	33	34	35	36				

Comment tracer ?

- Place ta règle juste sur les deux points.

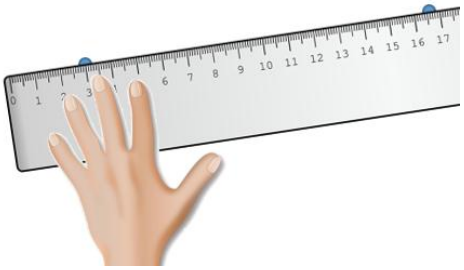

- Parfois, c'est plus facile de tourner la feuille !

- Trace le trait en faisant attention de ne pas bouger.

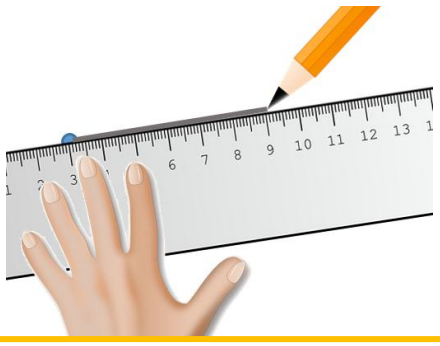

- Tes yeux doivent regarder le point d'arrivée.

LES APPRENTIS GÉOMÈTRES

1

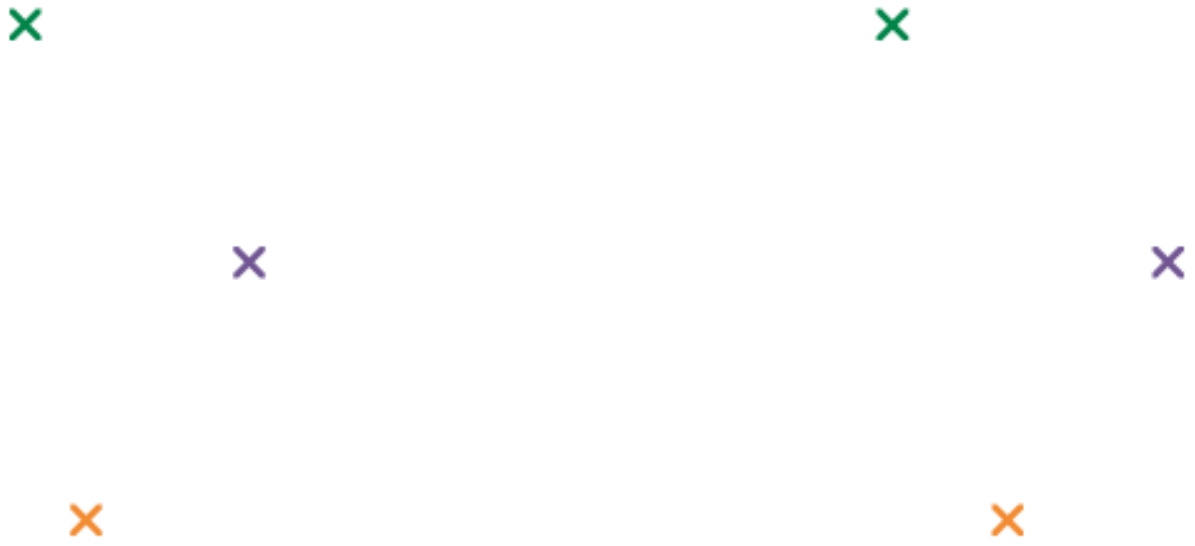

→ **Relie** les points de la même couleur avec la règle

2

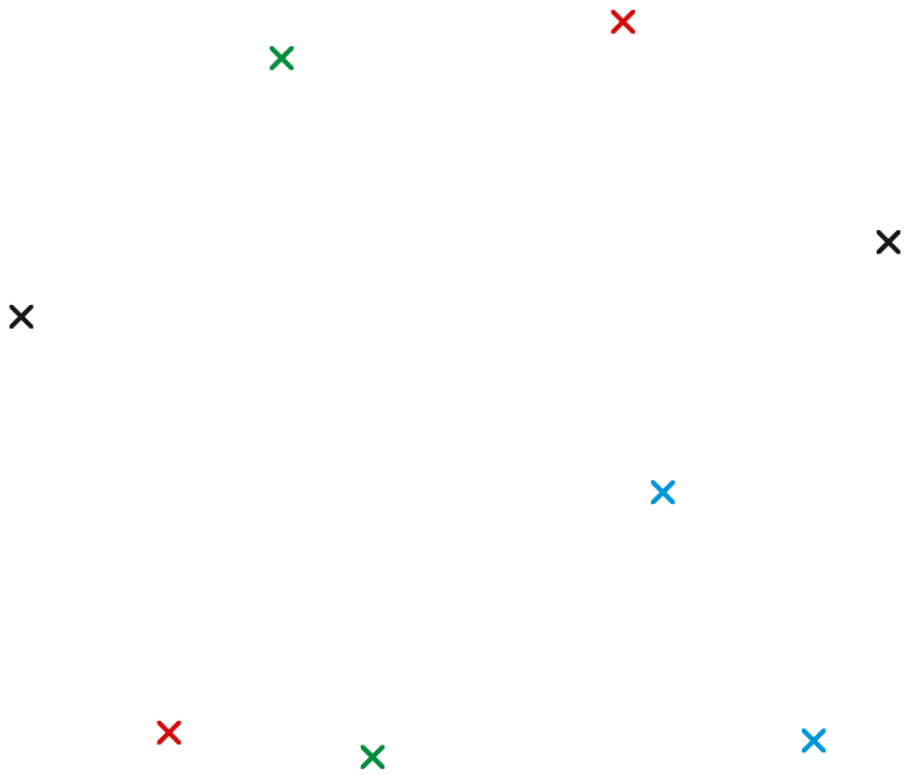

→ **Relie** les points de la même couleur avec la règle.

LES APPRENTIS GÉOMÈTRES

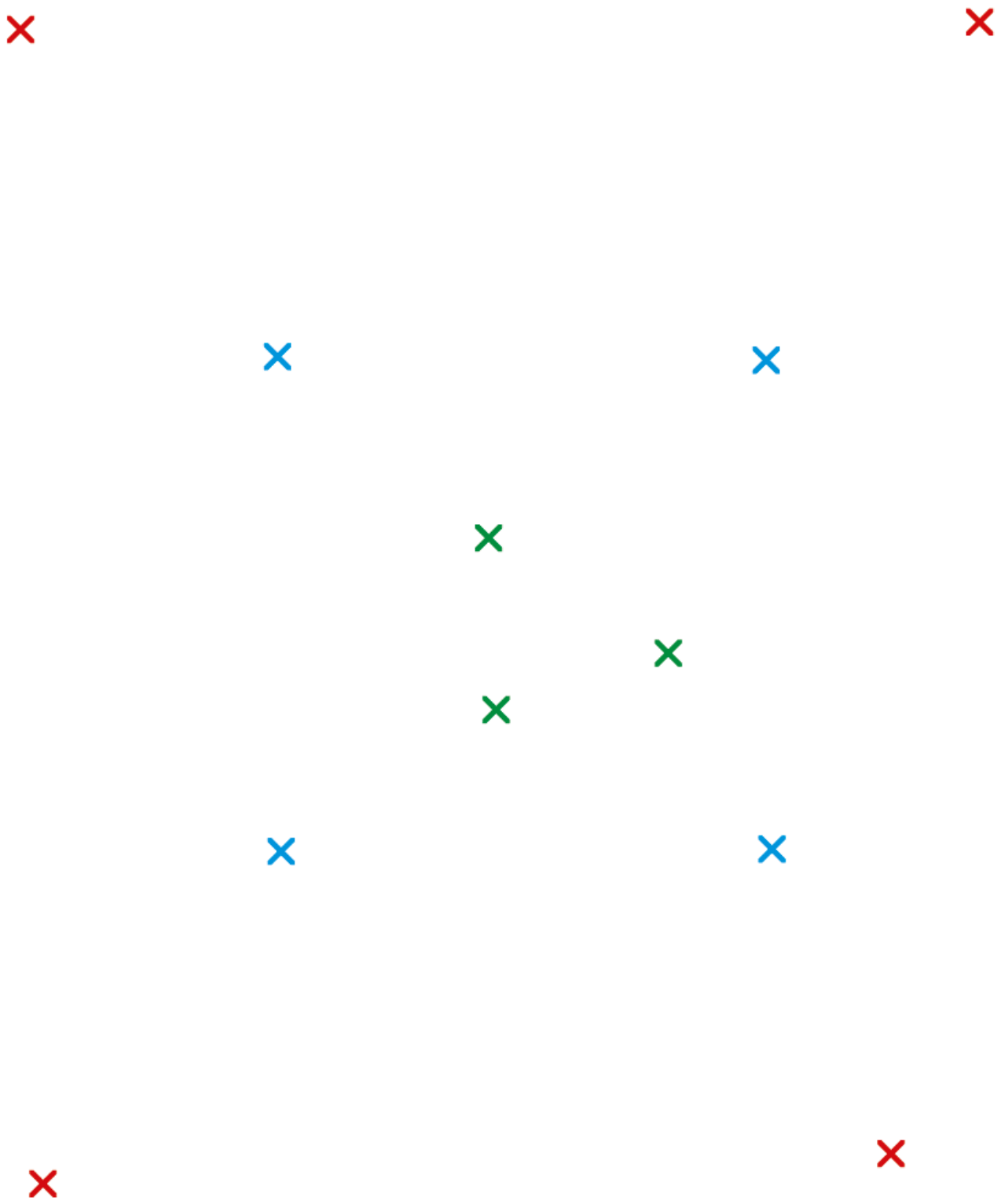

3

→ **Relie** les points de la même couleur avec la règle.

LES APPRENTIS GÉOMÈTRES

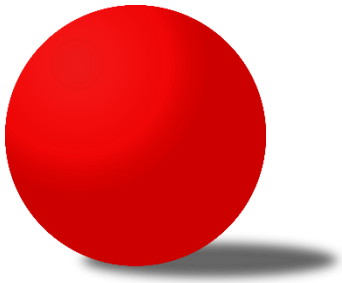

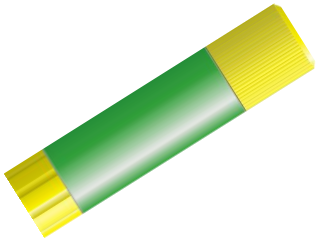

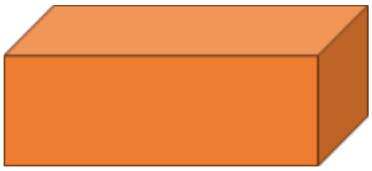

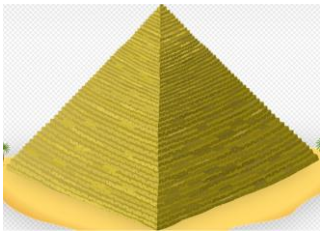

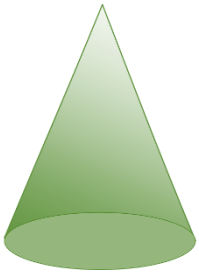

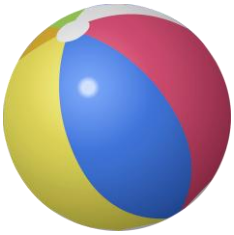

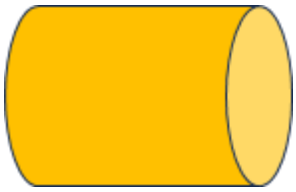

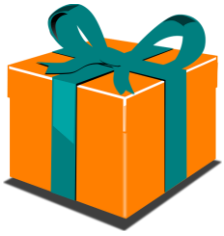

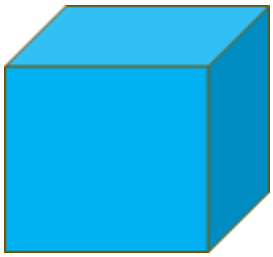

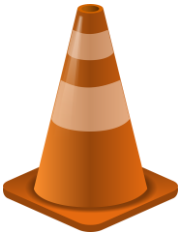

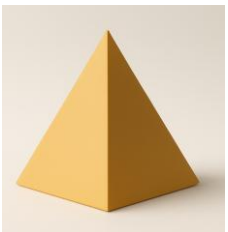

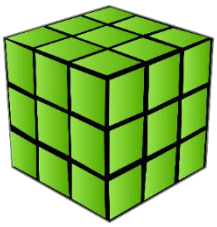

4

→ **Relie** les solides à l'objet correspondant.

LES APPRENTIS GÉOMÈTRES

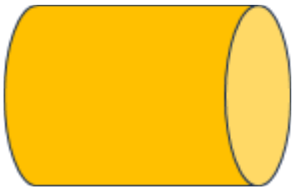

5

→ **Relie** les solides à l'objet correspondant.

☐ roule
☐ ne roule pas

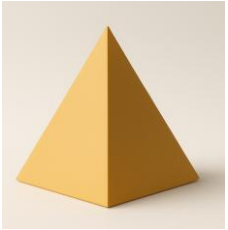

☐ roule
☐ ne roule pas

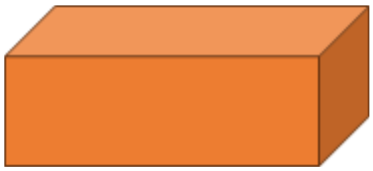

☐ roule
☐ ne roule pas

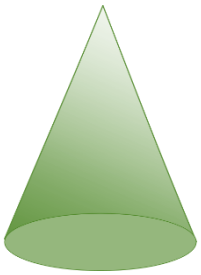

☐ roule
☐ ne roule pas

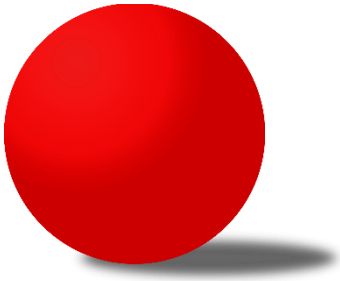

☐ roule
☐ ne roule pas

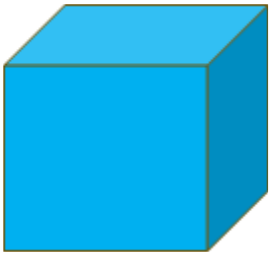

☐ roule
☐ ne roule pas

LES APPRENTIS GÉOMÈTRES

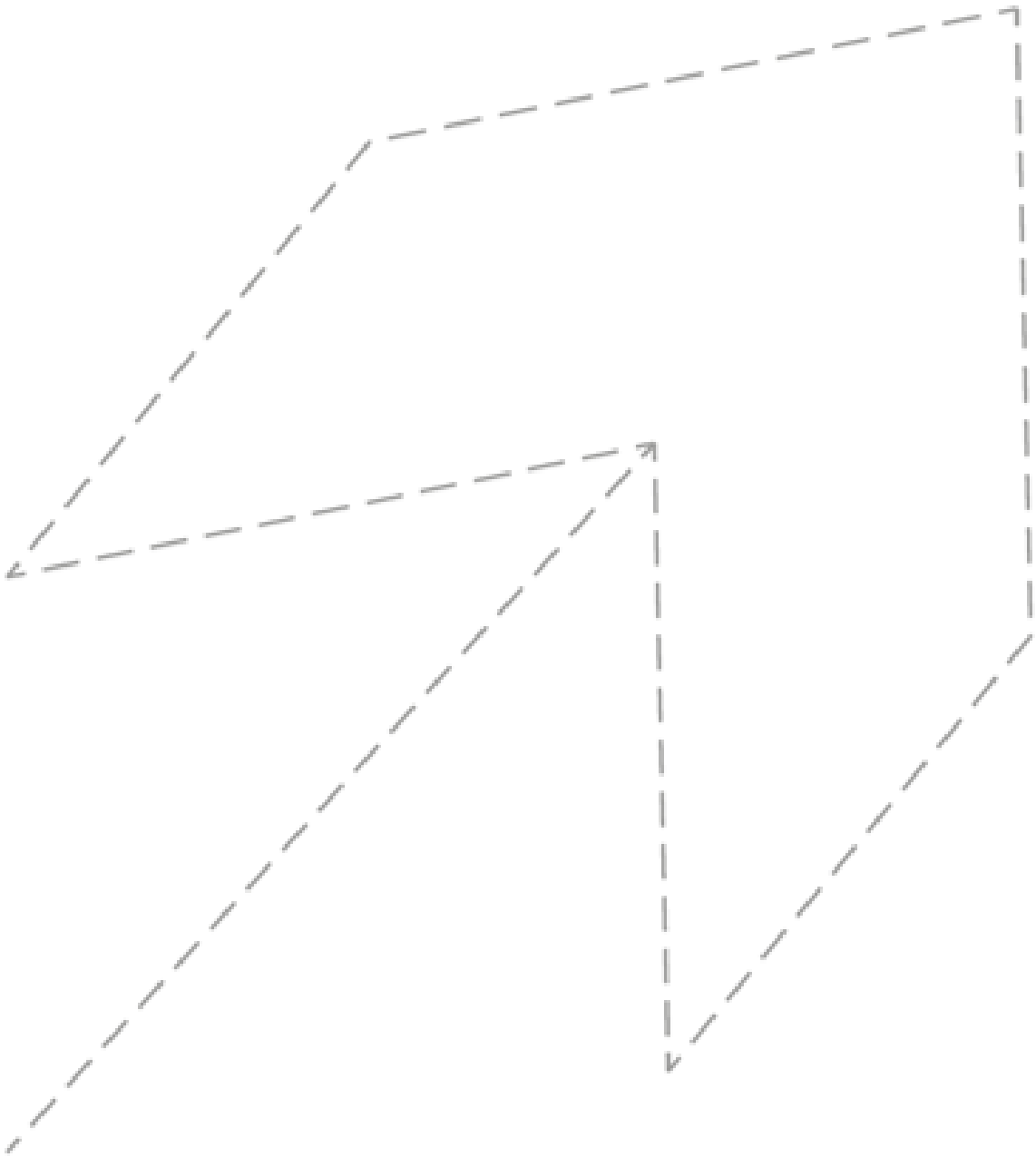

6

→ **Repasse** sur les traits.

LES APPRENTIS GÉOMÈTRES

7

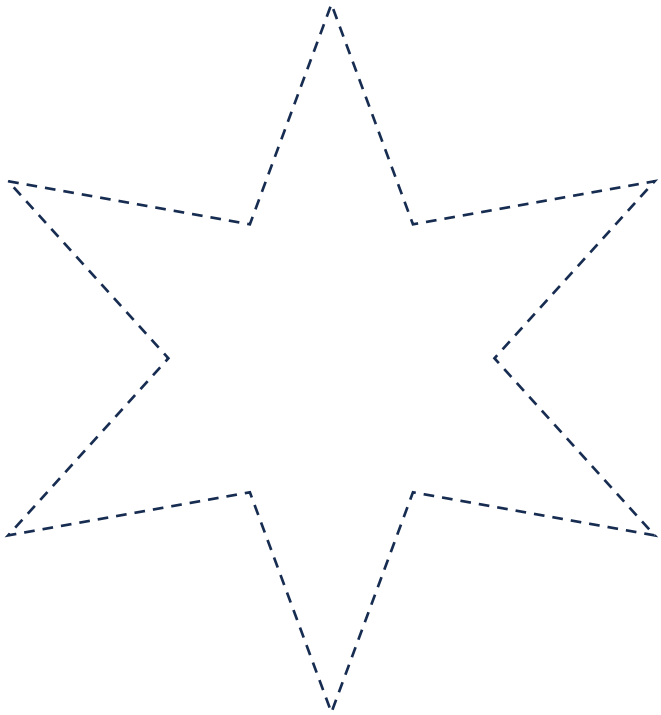

→ **Repasse** sur les traits.

8

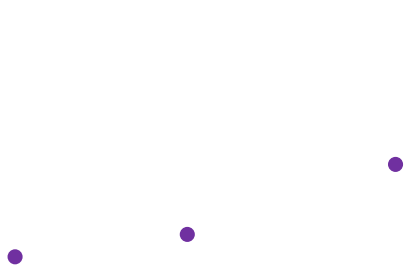

→ **Coche** la bonne réponse.

Les points sont alignés :
☐ Vrai ☐ Faux

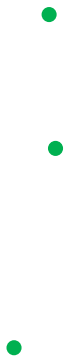

Les points sont alignés :
☐ Vrai ☐ Faux

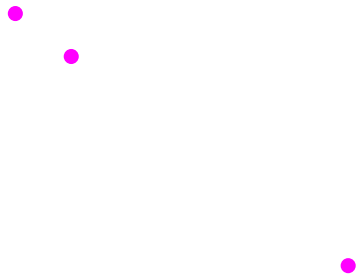

Les points sont alignés :
☐ Vrai ☐ Faux

LES APPRENTIS GÉOMÈTRES

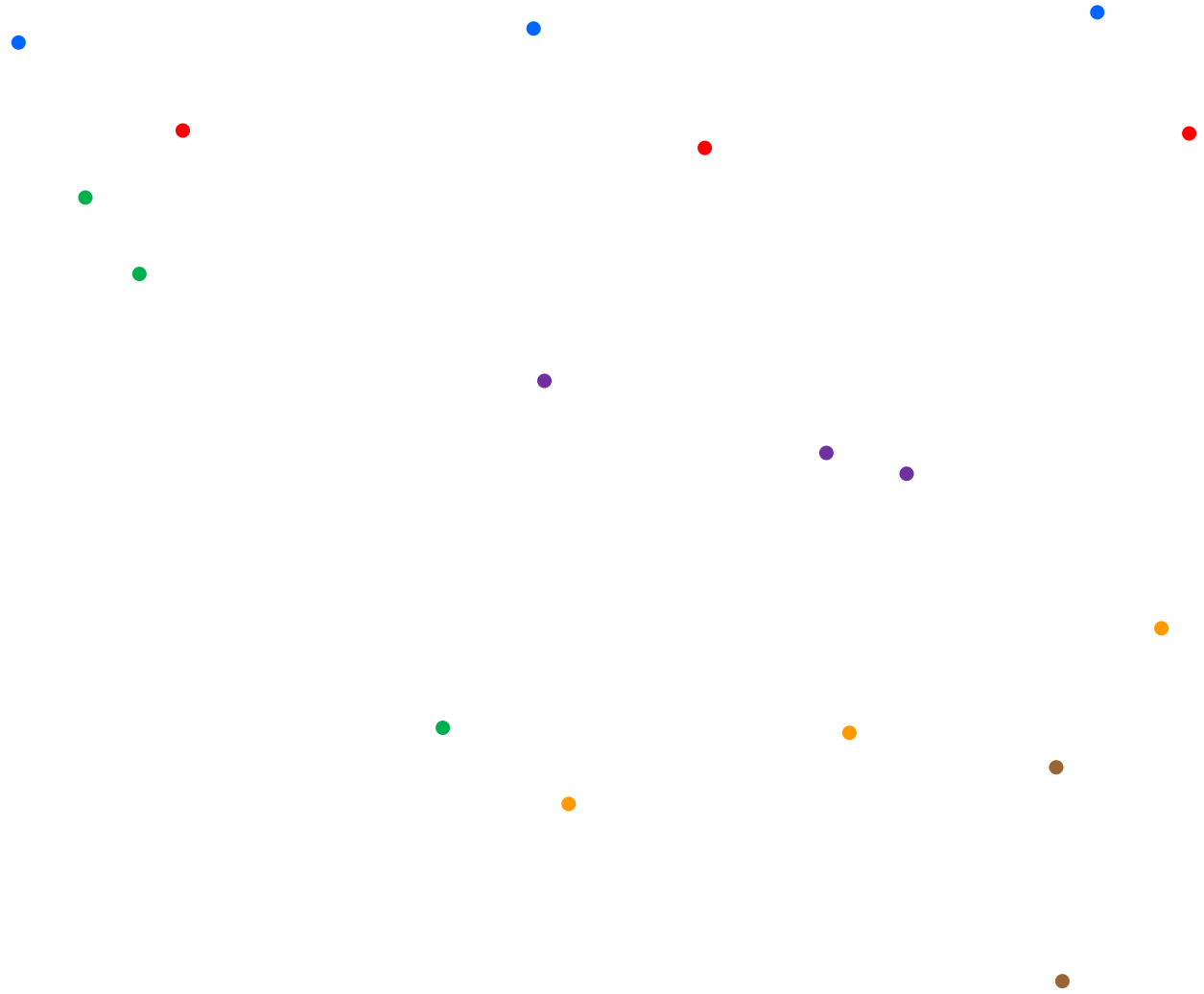

9

→ **Vérifie** si les points de la même couleur sont alignés.

Les points sont alignés :

- ☐ oui ☐ non
- ☐ oui ☐ non
- ☐ oui ☐ non
- ☐ oui ☐ non
- ☐ oui ☐ non
- ☐ oui ☐ non

LES APPRENTIS GÉOMÈTRES

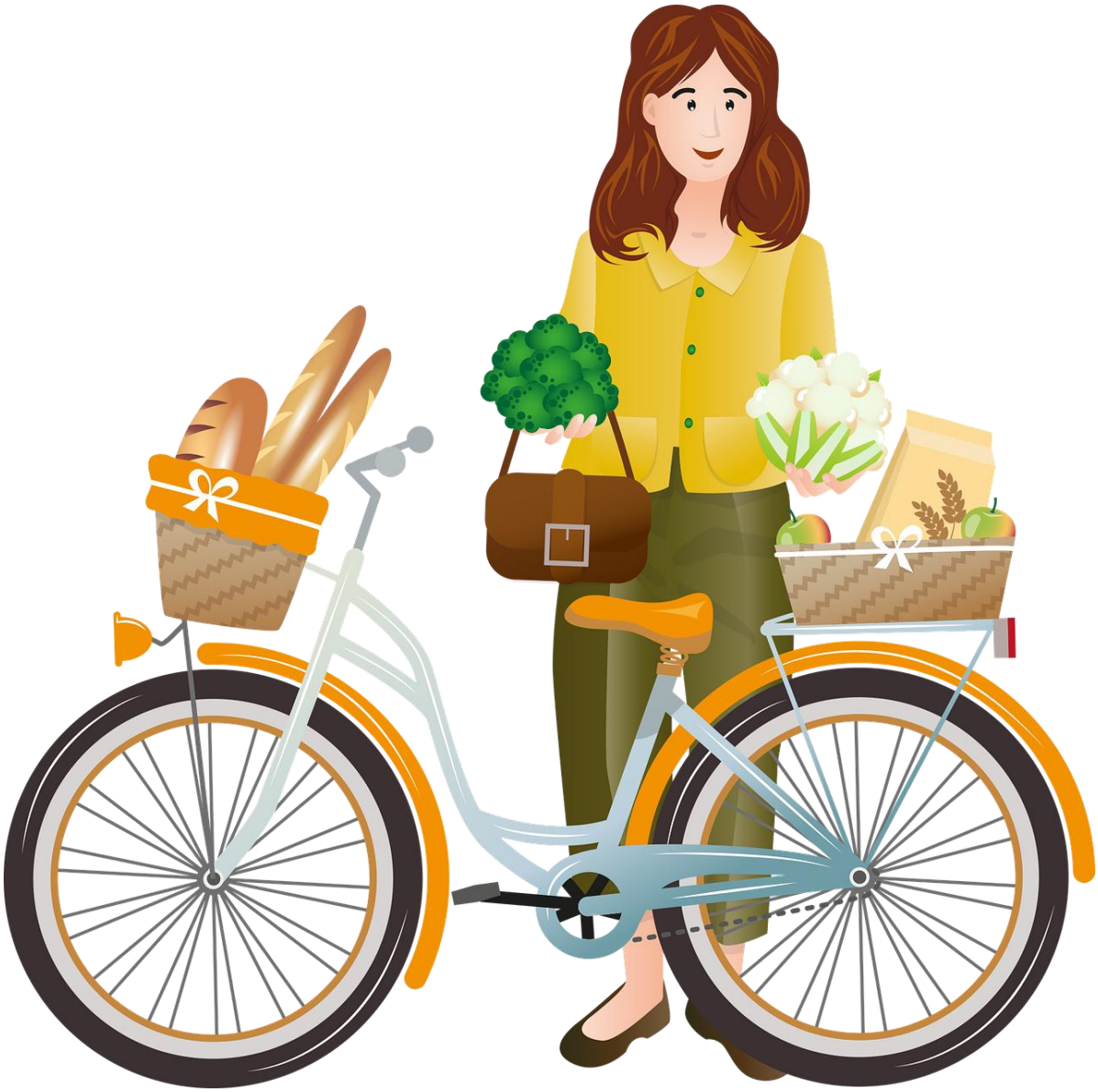

10

→ **Coche** la bonne réponse.

1- Le pain est à l'avant du vélo : ☐ Vrai ☐ Faux

2- La femme est devant le vélo : ☐ Vrai ☐ Faux

3- Elle tient son sac à main dans sa main droite : ☐ Vrai ☐ Faux

4- Un panier est au-dessus du guidon : ☐ Vrai ☐ Faux

5- Son oreille gauche est cachée derrière les cheveux : ☐ Vrai ☐ Faux

LES APPRENTIS GÉOMÈTRES

11

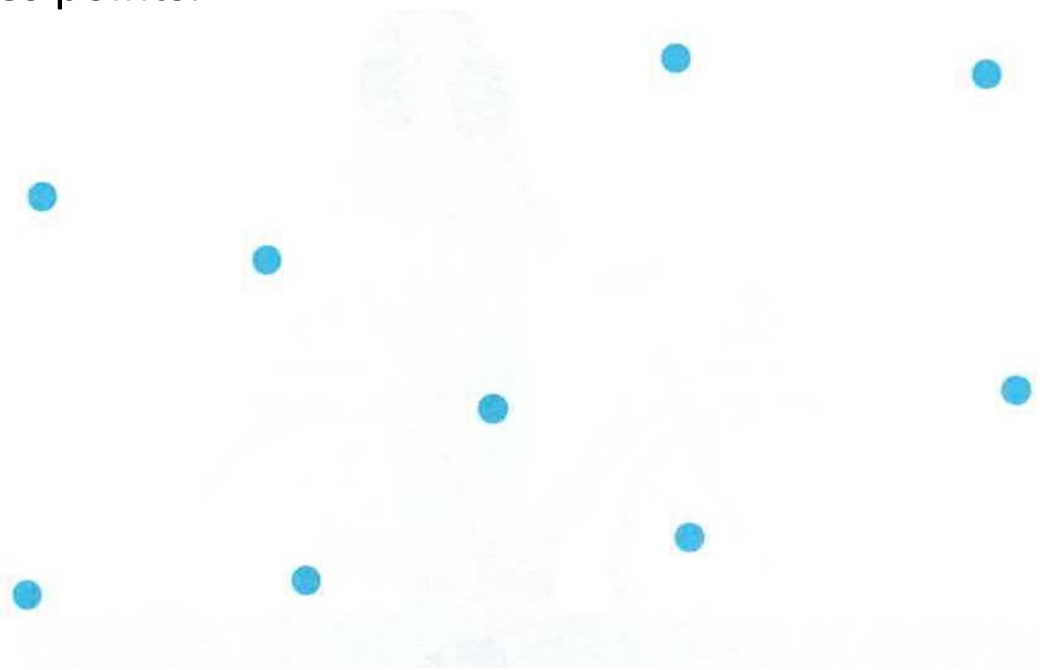

→ **Trouve** 3 points alignés et trace la droite passant par ces points.

12

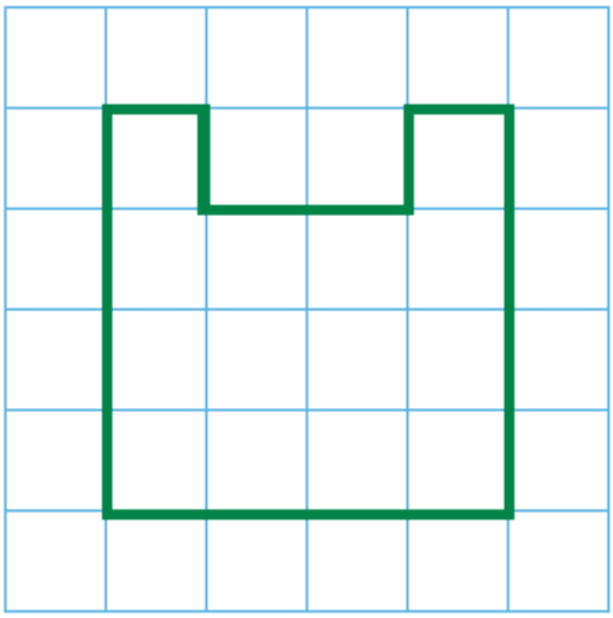

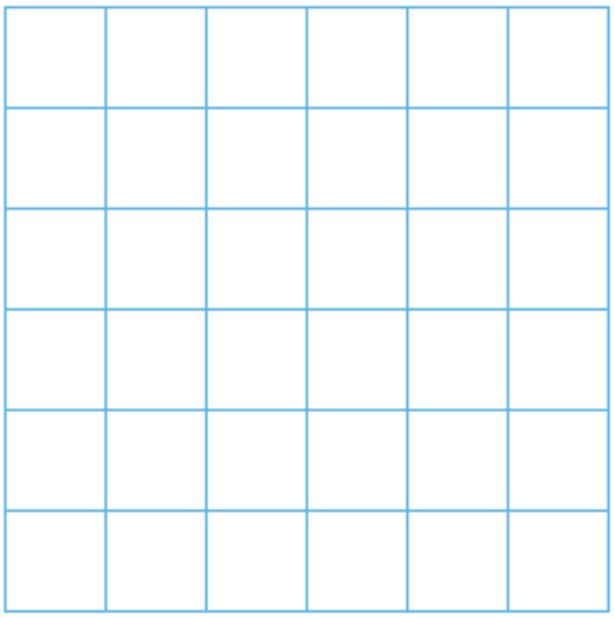

→ **Reproduis** la figure.

LES APPRENTIS GÉOMÈTRES

13

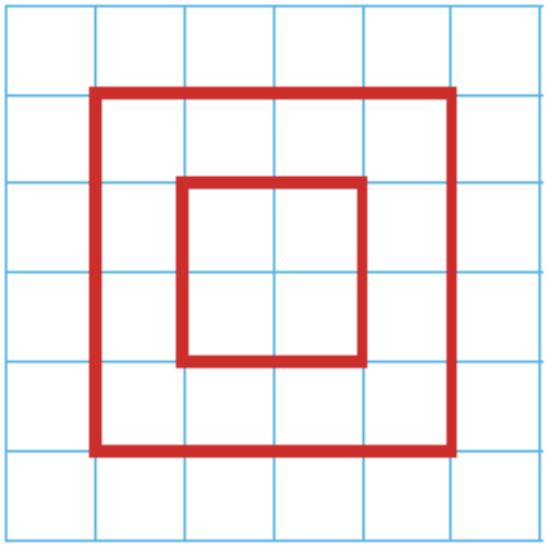

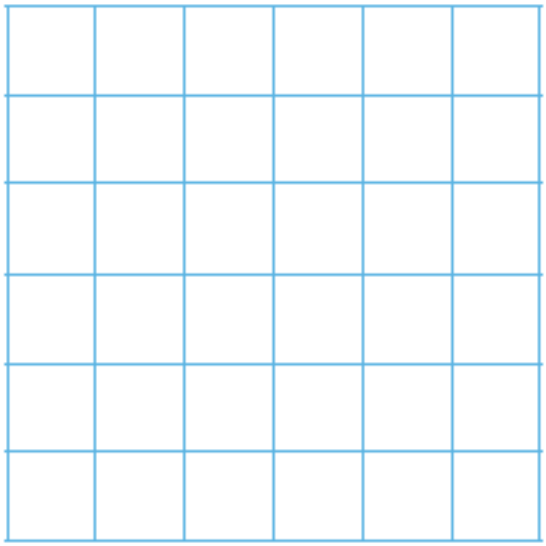

→ **Reproduis** la figure.

14

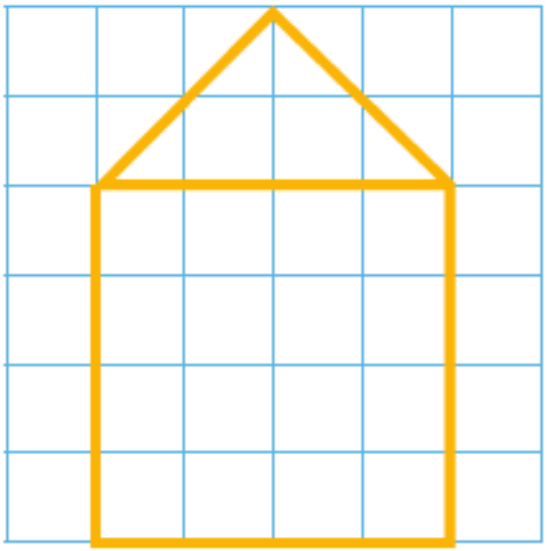

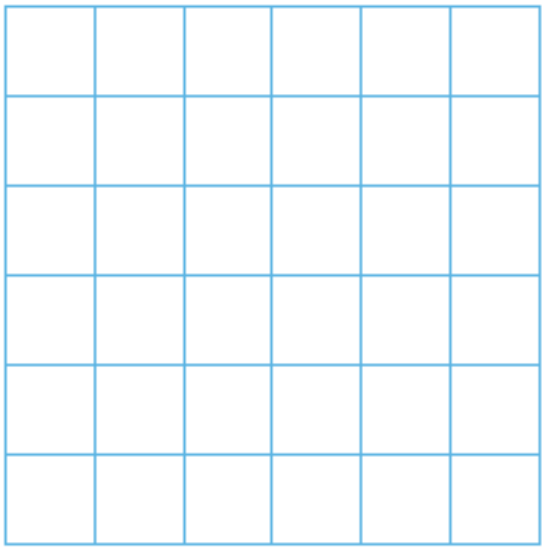

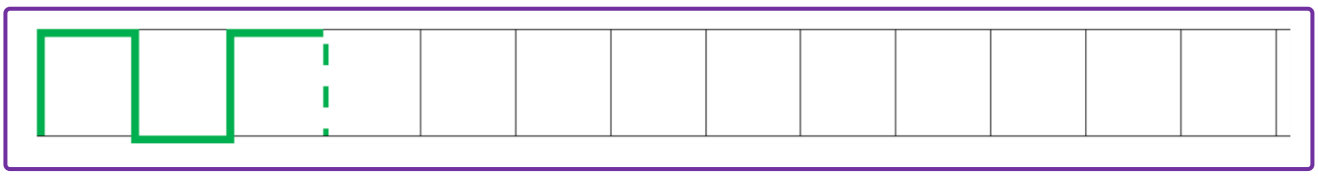

→ **Reproduis** la figure.

LES APPRENTIS GÉOMÈTRES

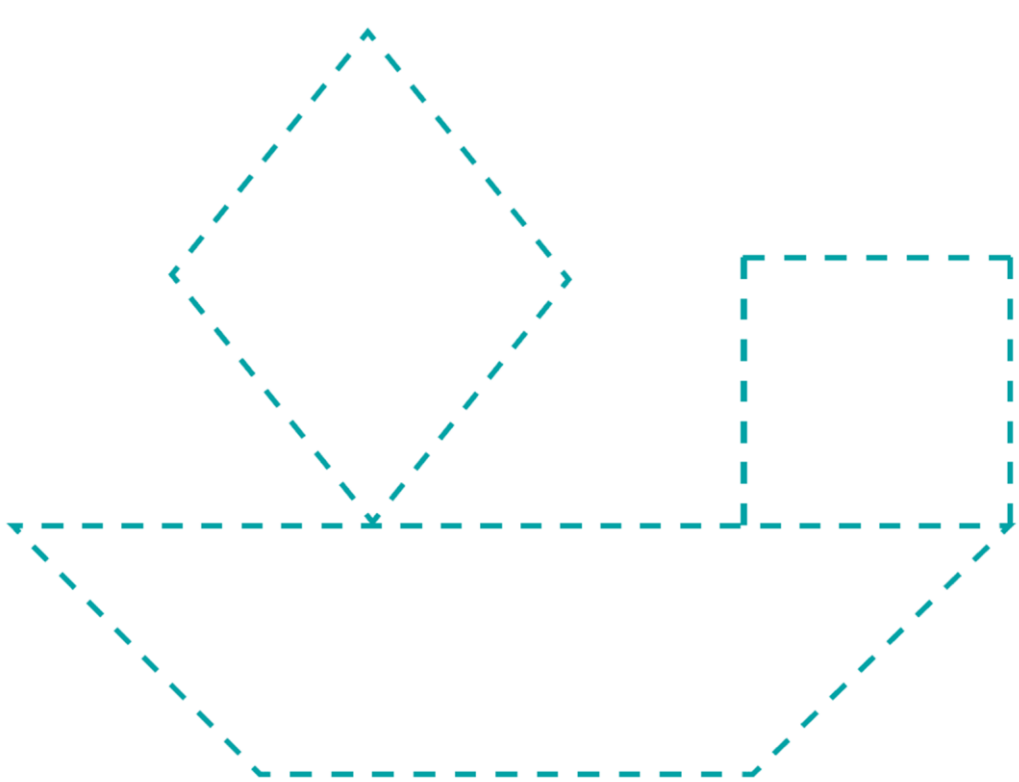

15

→ **Repasse** sur les traits en pointillés.

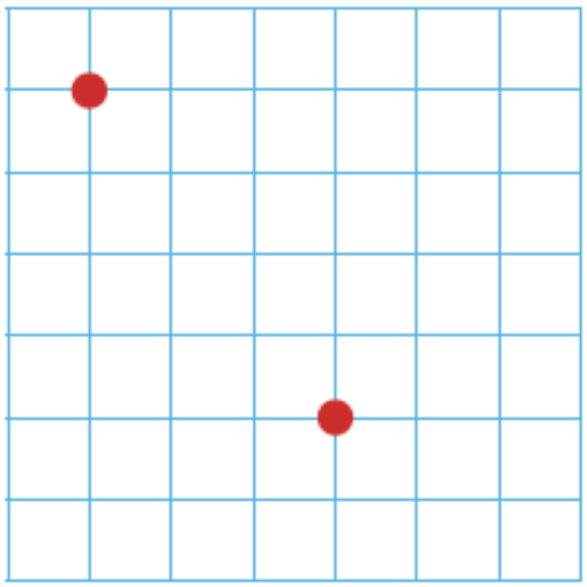

16

→ **Repasse** sur les traits en pointillés.

LES APPRENTIS GÉOMÈTRES

17

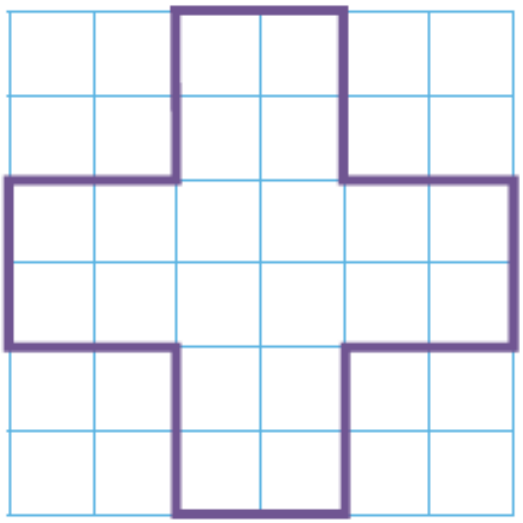

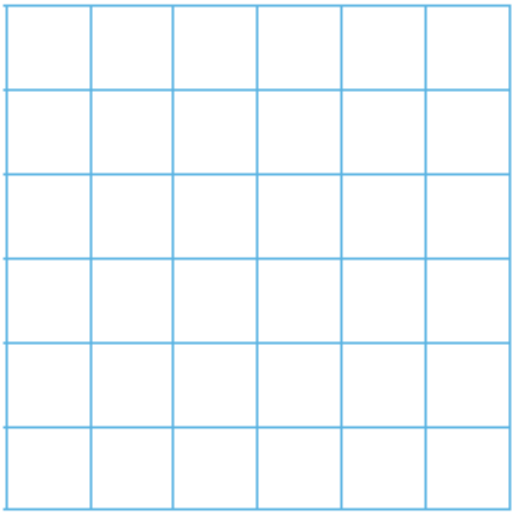

→ **Reproduis** la figure.

18

→ **Termine** les figures.

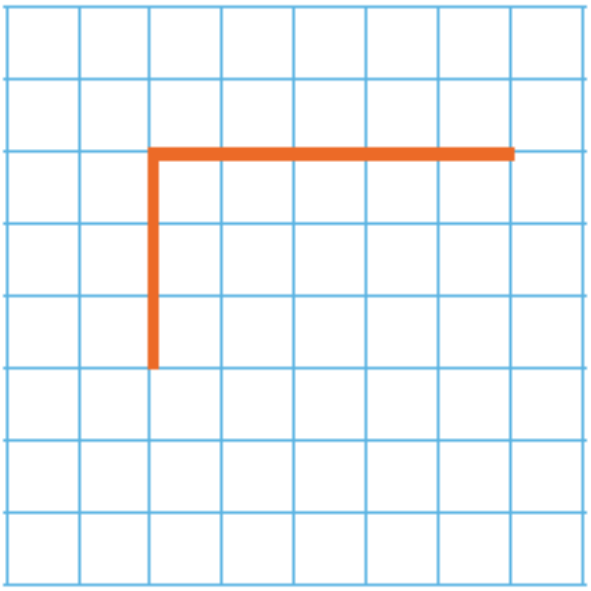

rectangle

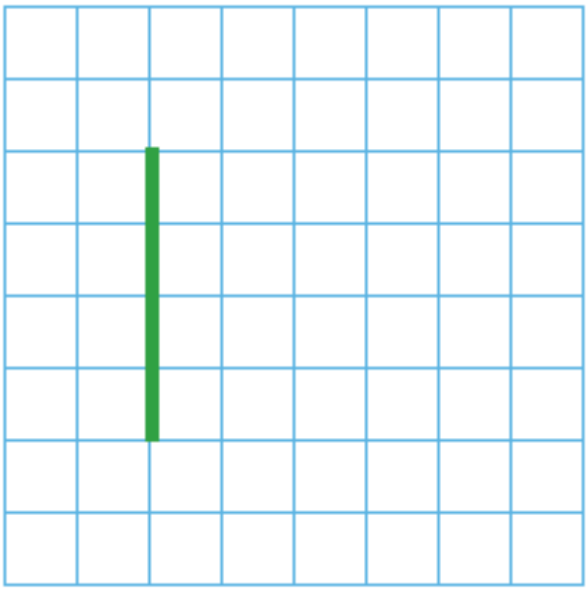

carré

LES APPRENTIS GÉOMÈTRES

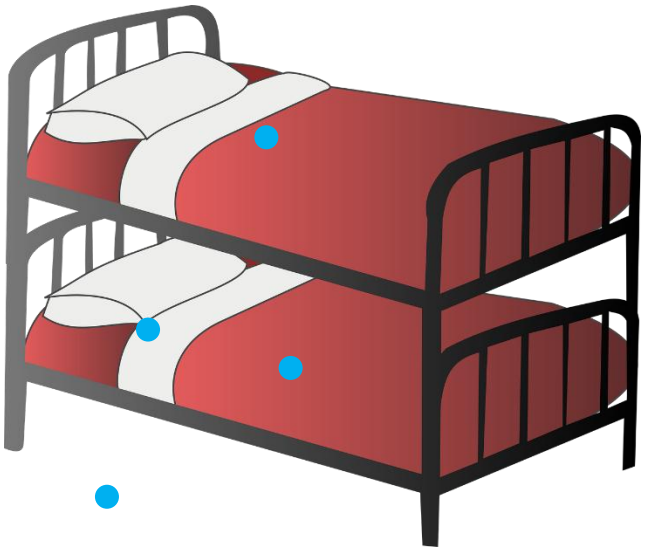

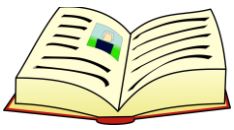

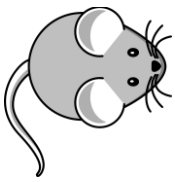

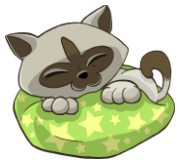

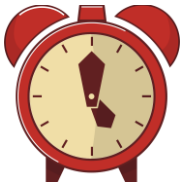

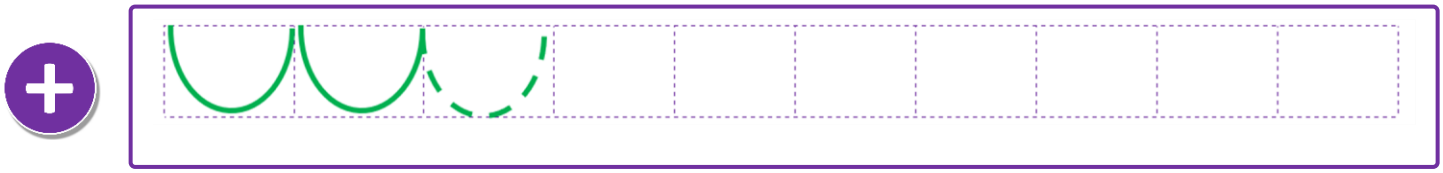

19

→ **Relie** les objets à la bonne place.

-Le livre est sur le lit le plus haut.
- La souris est à côté des lits.
- Le chat est sur le lit du bas.
- Le réveil est à droite du chat.

LES APPRENTIS GÉOMÈTRES

20

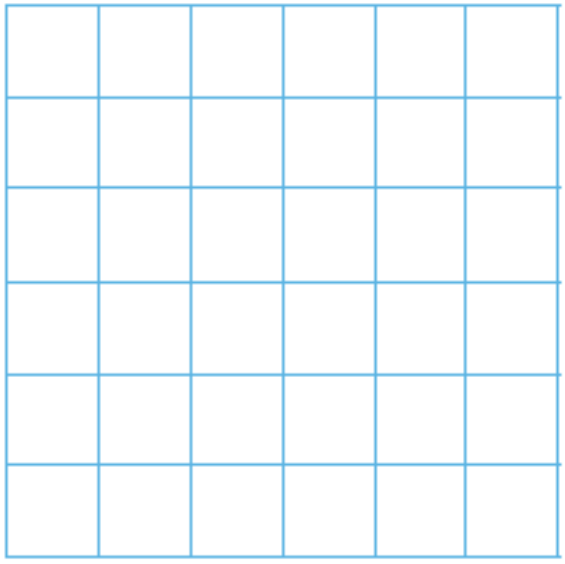

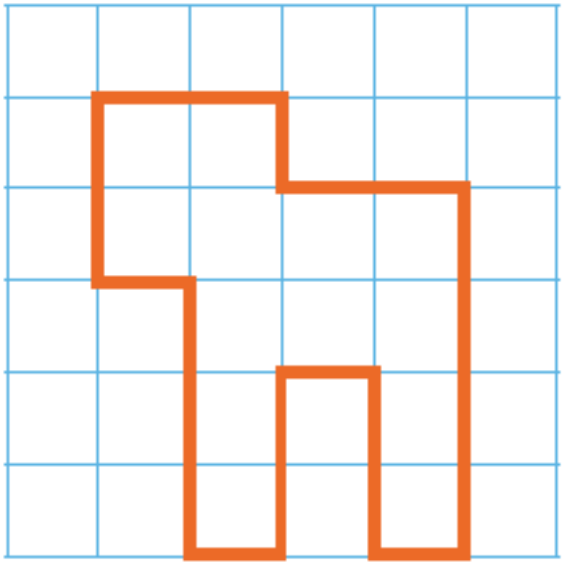

→ **Reproduis** la figure.

21

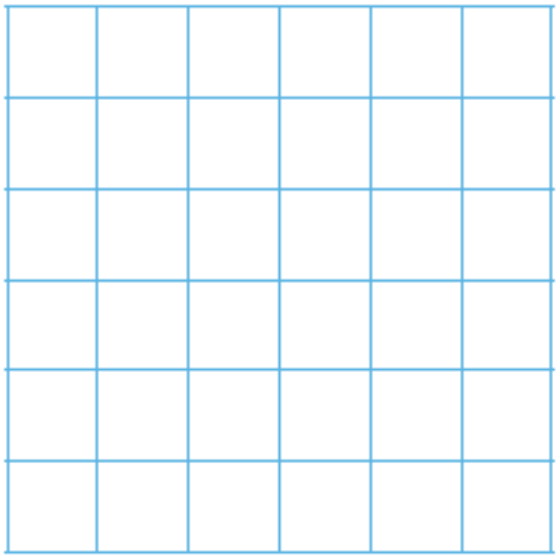

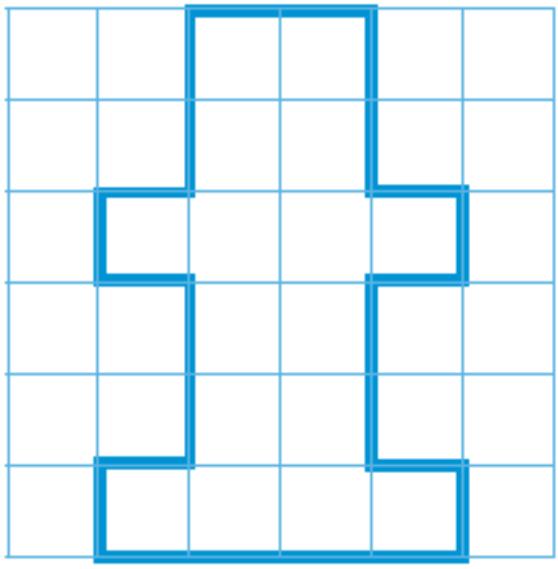

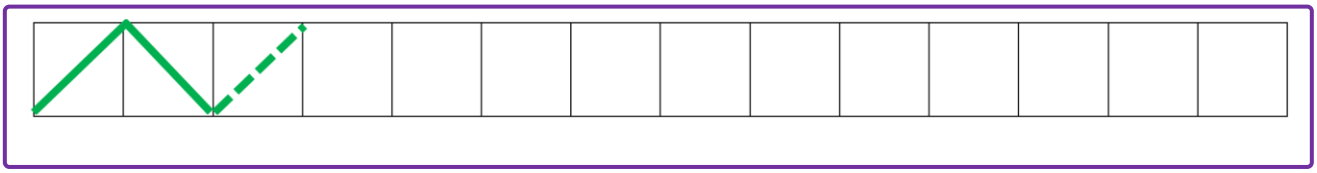

→ **Reproduis** la figure.

LES APPRENTIS GÉOMÈTRES

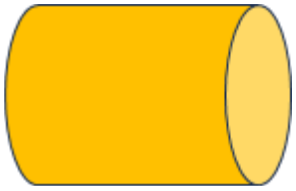

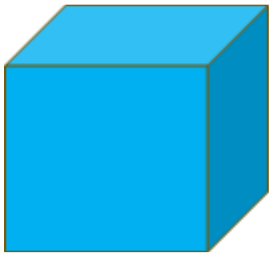

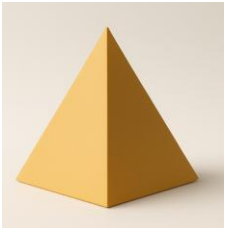

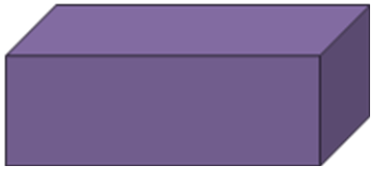

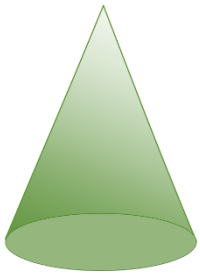

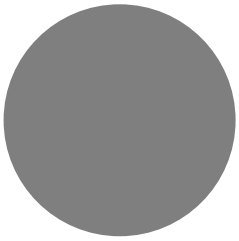

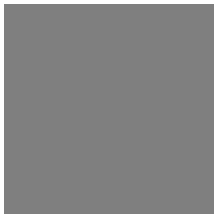

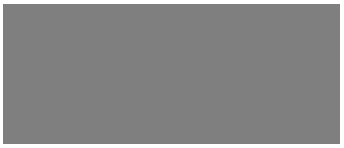

22

→ **Relie** les solides à l'une de leurs faces.

LES APPRENTIS GÉOMÈTRES

23

→ **Trace** un segment de 7 cm et un segment de 5 cm.

24

→ **Termine** les figures.

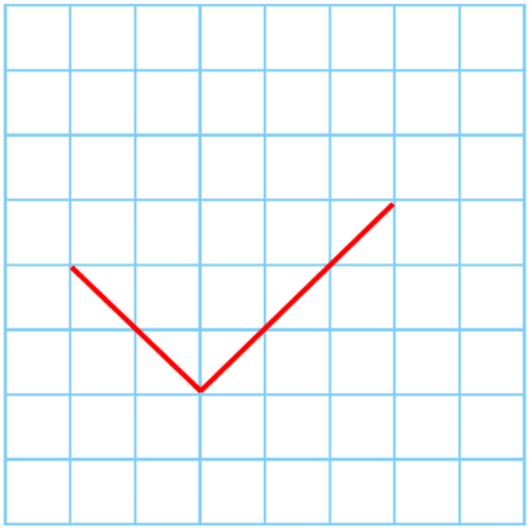

Rectangle

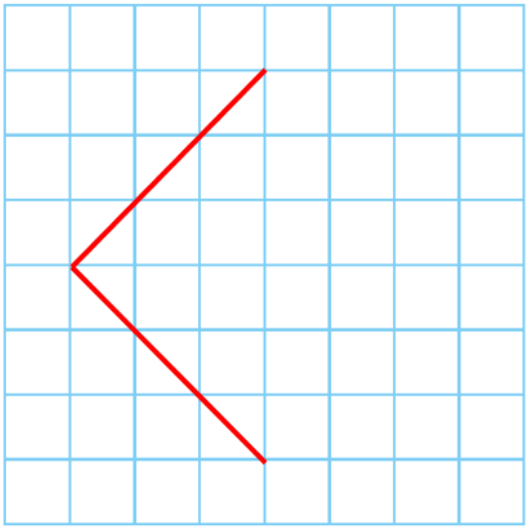

Carré

LES APPRENTIS GÉOMÈTRES

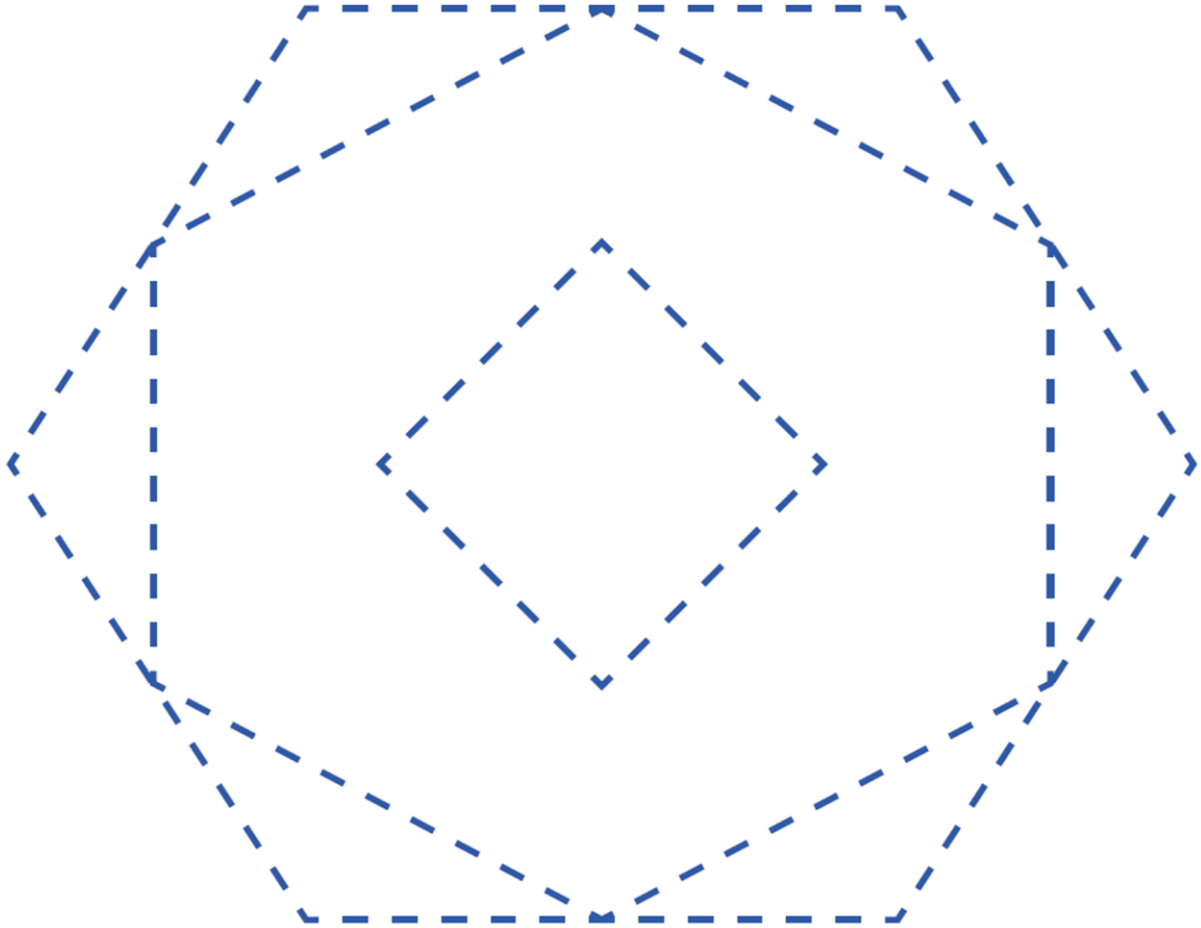

25

→ **Repasse** sur les traits en pointillés.

26

→ **Trace** un segment de 12 cm, puis indique son milieu.

LES APPRENTIS GÉOMÈTRES

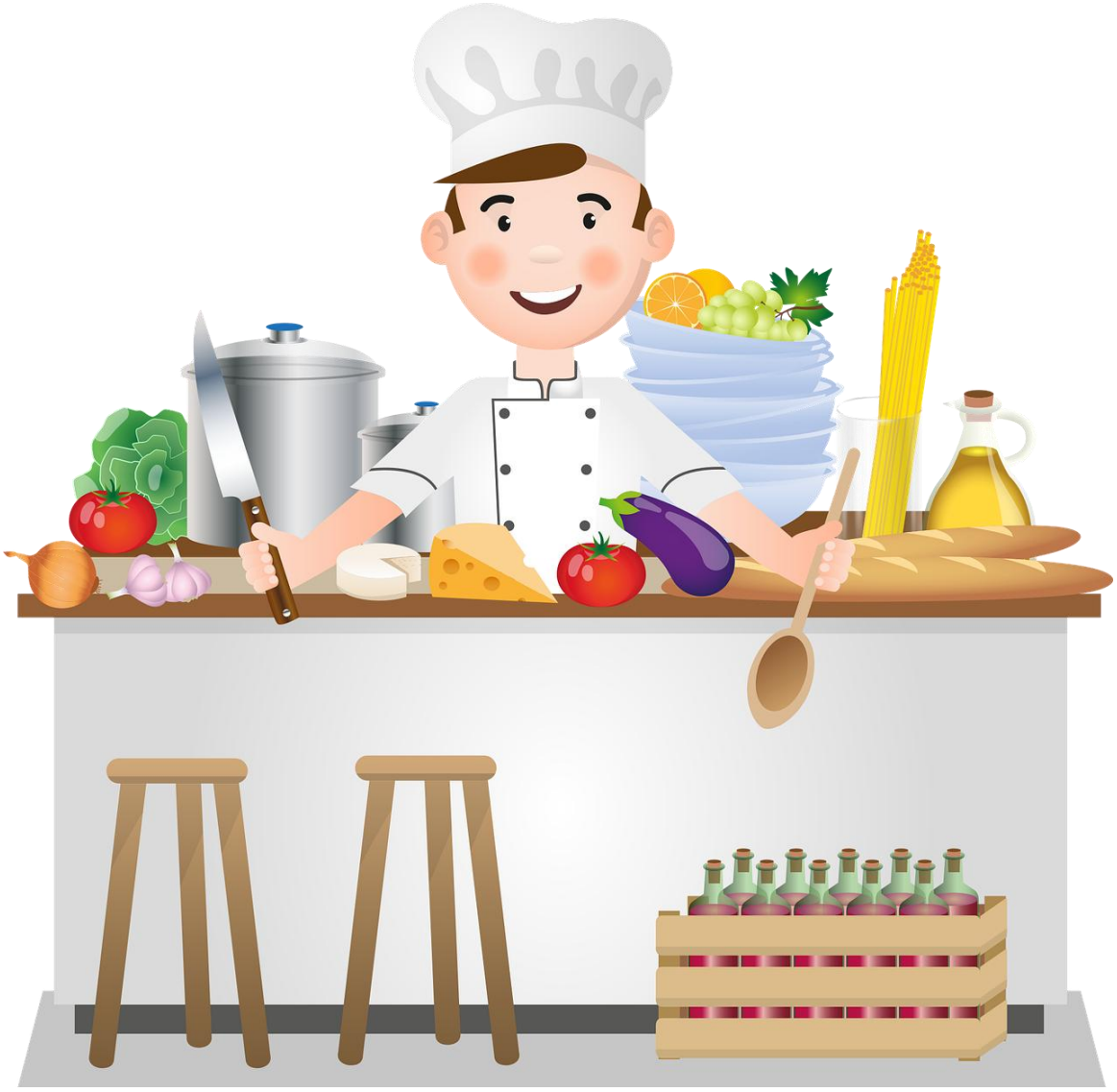

→ **Coche** la bonne réponse.

1- Le pain est à la gauche du cuisinier : ☐ Vrai ☐ Faux

2- Il y a une tomate entre l'aubergine et le fromage : ☐ Vrai ☐ Faux

3- Le cuisinier tient un couteau dans sa main droite : ☐ Vrai ☐ Faux

4- Il y a deux cocottes grises derrière le cuisinier : ☐ Vrai ☐ Faux

5- Le raisin est devant le cuisinier : ☐ Vrai ☐ Faux

6- La mèche de cheveux du cuisinier va vers sa gauche : ☐ V ☐ F

LES APPRENTIS GÉOMÈTRES

28

→ **Fabrique** chacun des assemblages avec des cubes, puis **complète.**

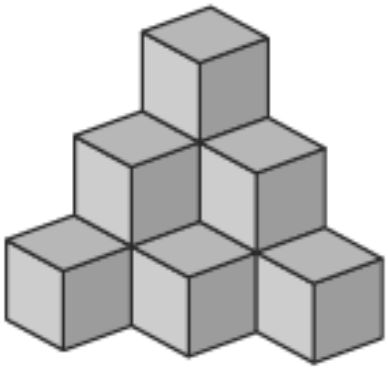

. . . cubes

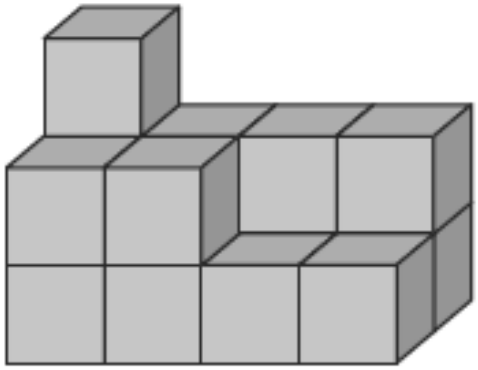

. . . cubes

29

→ **Repasse** sur la ligne brisée puis mesure la ligne.

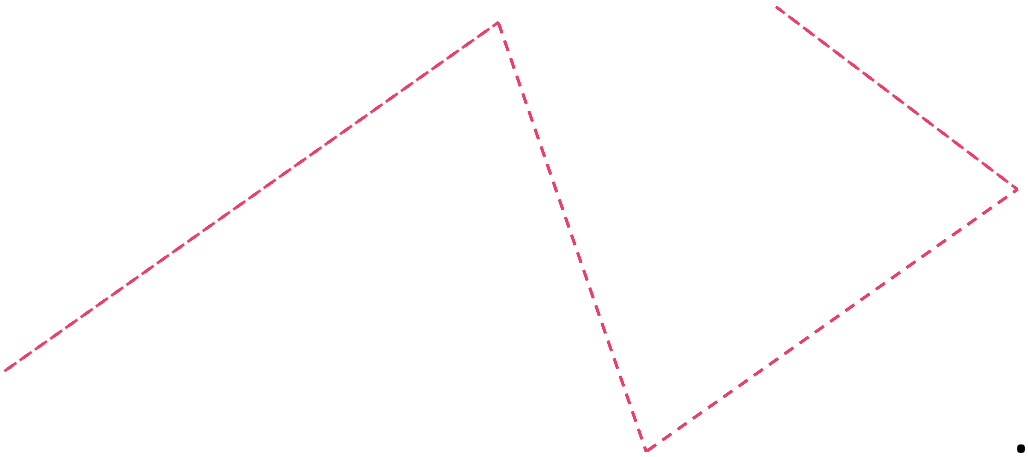

. . . cm

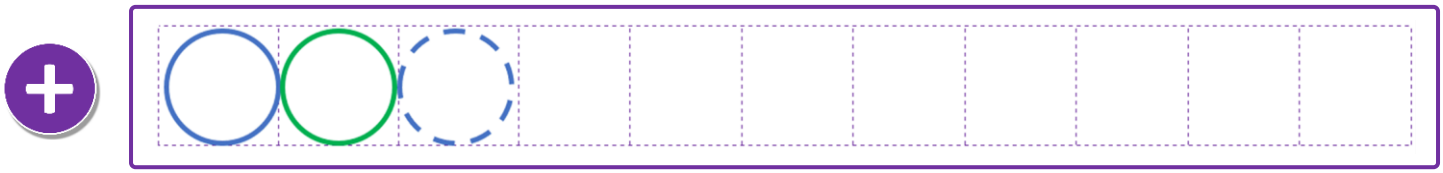

LES APPRENTIS GÉOMÈTRES

30

→ **Trace** une ligne brisée qui part du point, avec 3 segments de chacun 4 cm.

×

31

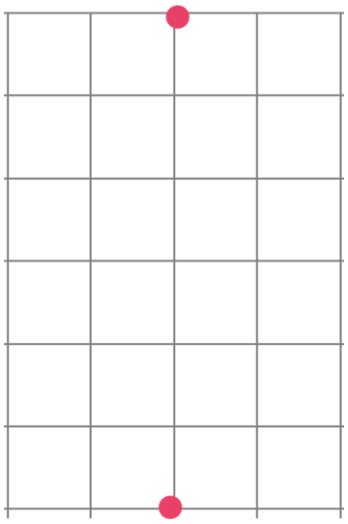

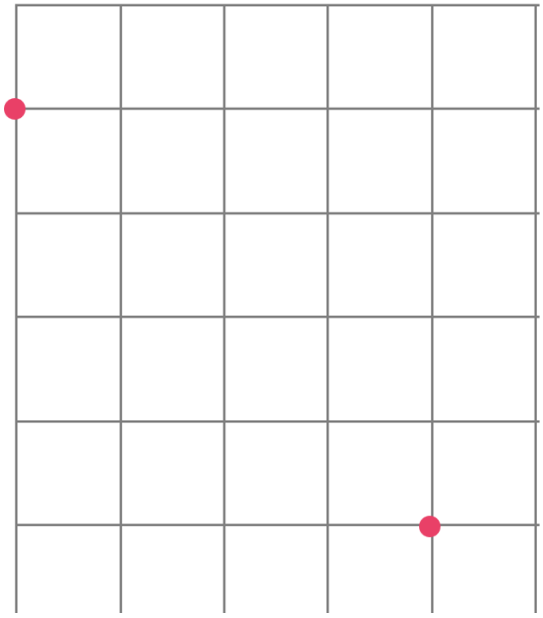

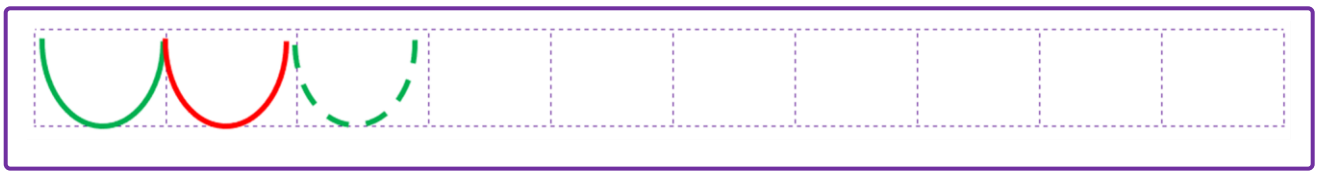

→ **Trace** le segment entre les deux points puis **indique** le milieu.

LES APPRENTIS GÉOMÈTRES

32

→ **Trace** un segment de 10 cm puis **indique** son milieu.

33

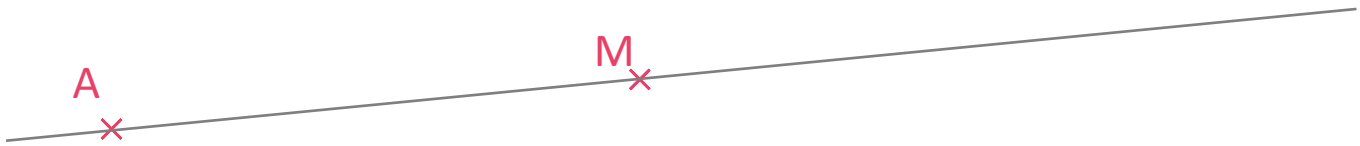

→ **Place** le point B pour que M soit le milieu du segment [AB].

34

→ **Trace** un segment de 8 cm puis **indique** son milieu.

LES APPRENTIS GÉOMÈTRES

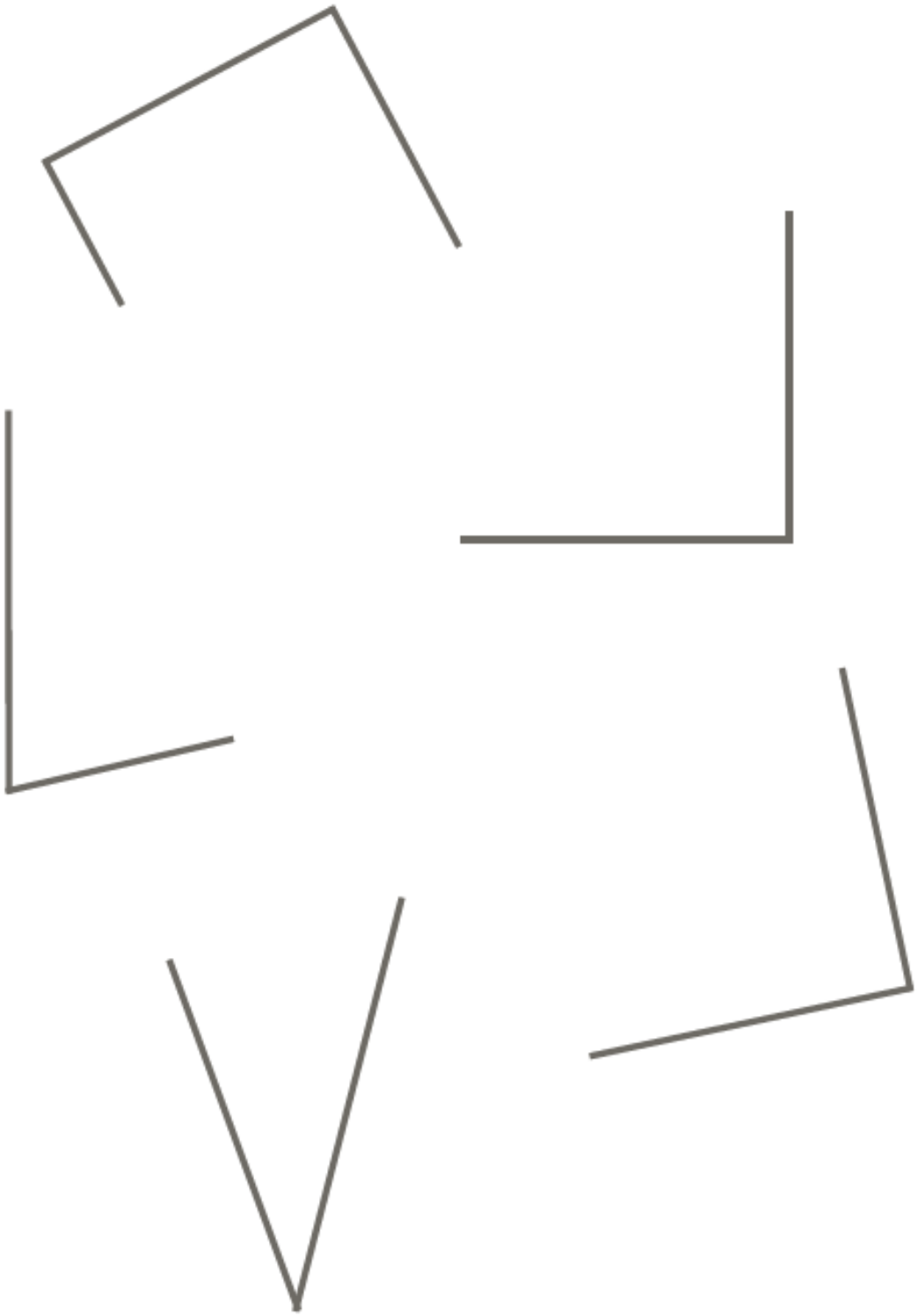

→ **Dessine** un carré rouge pour indiquer les angles droits.

LES APPRENTIS GÉOMÈTRES

→ **Modèles de tangram. Coche** la case si tu l'as réussi.

1. ☐ 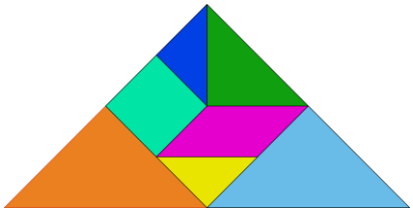	2. ☐ 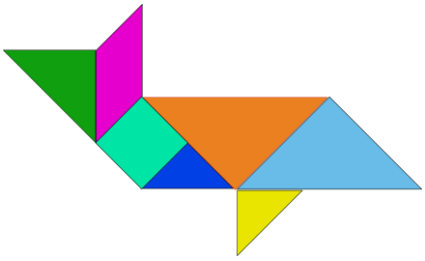	3. ☐ 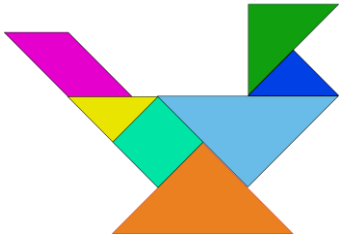
4. ☐ 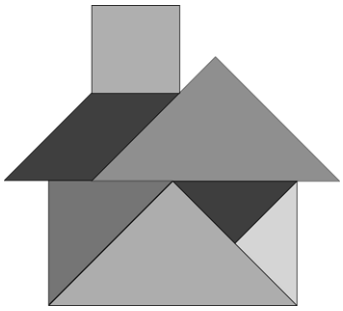	5. ☐ 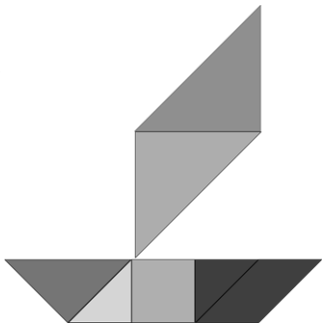	6. ☐ 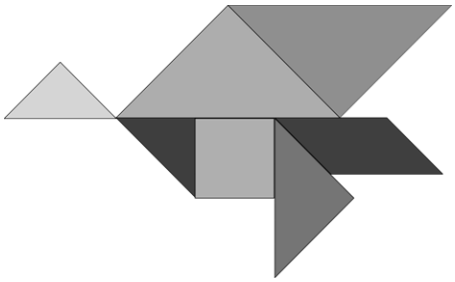
7. ☐ 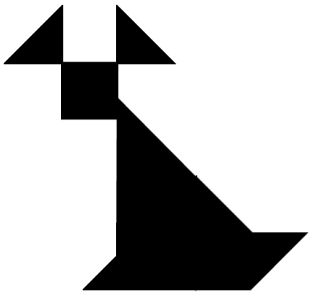	8. ☐ 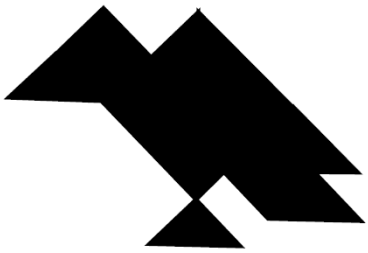	9. ☐ 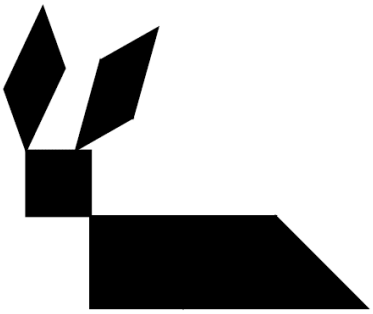
10. ☐ 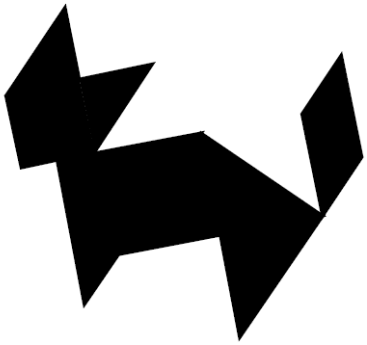	11. ☐ 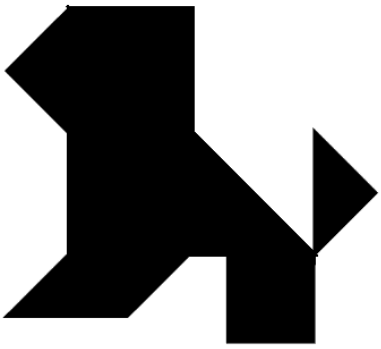	12. ☐ 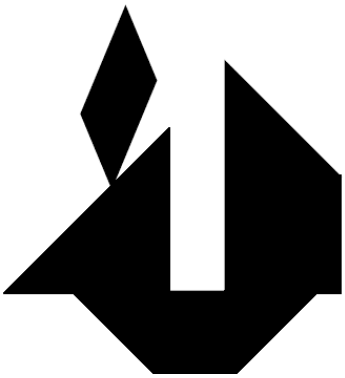